سرِ کاری

ملیحه ظریف

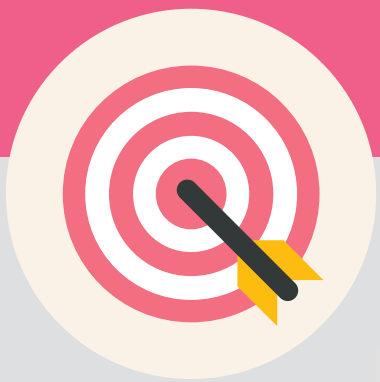

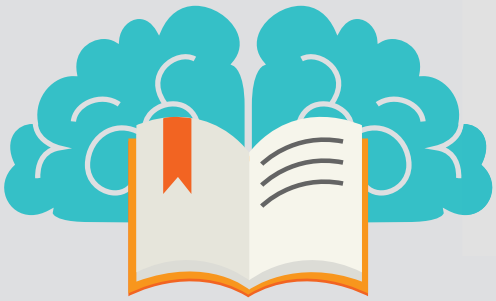

۱.

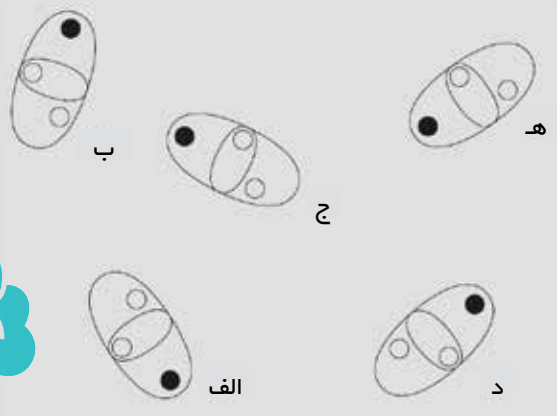

کدام یک با بقیه فرق دارد؟

۲.

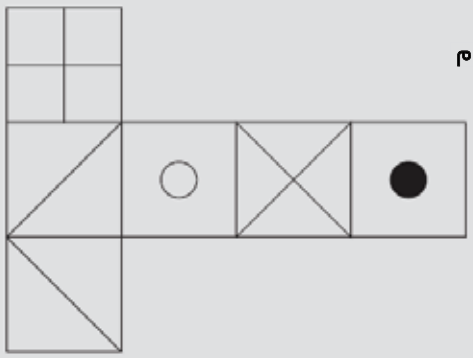

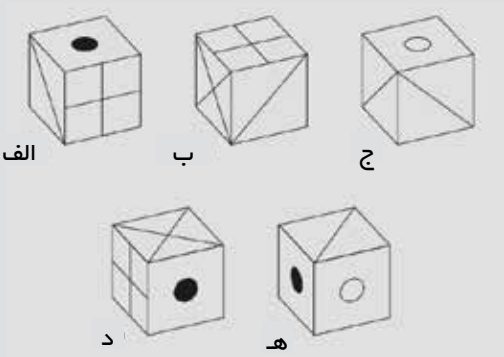

تصویر روبه‌رو باز شدهٔ کدام یک از جعبه‌هاست؟

۳. تصویر بعدی کدام است؟

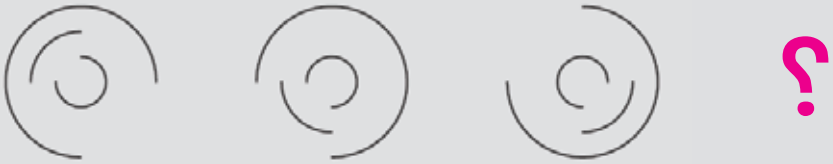

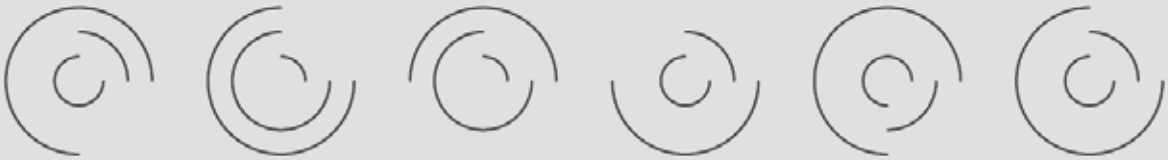

الف ب ج د هـ و

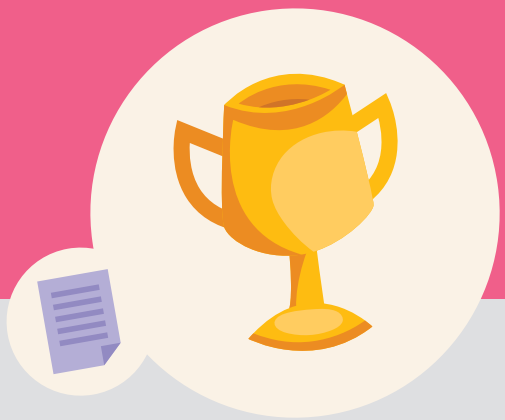

۴.

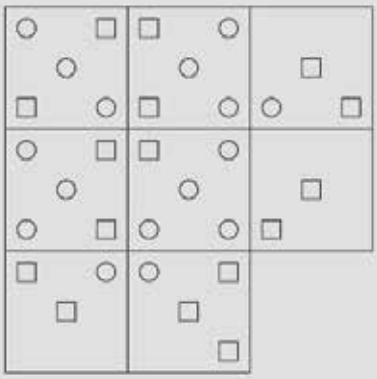

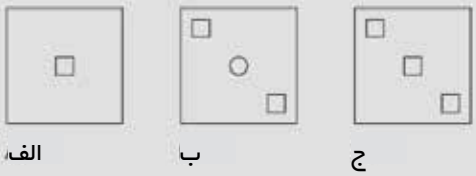

جای خالی را کدام یک از تصویرهای پایین پر می‌کند؟

الف ب ج

د هـ ی

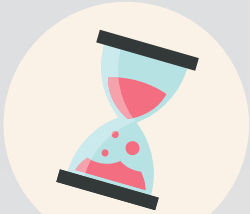

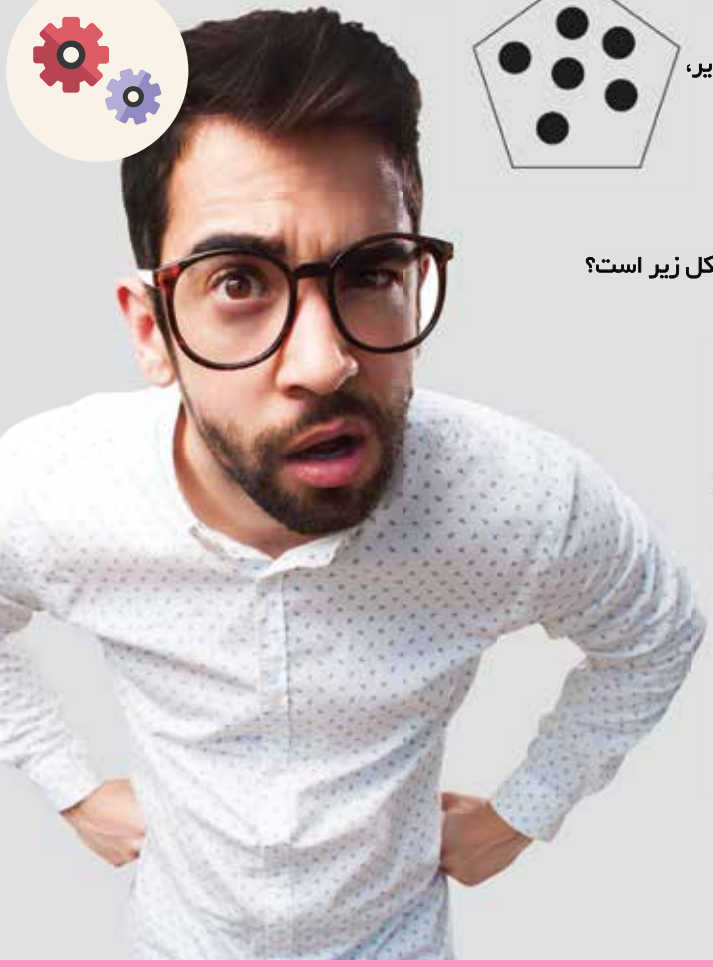

۵. رابطهٔ این تصویر

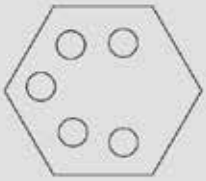

با این تصویر،

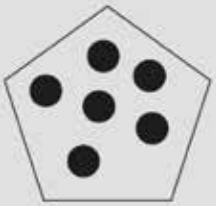

مثل رابطهٔ این تصویر

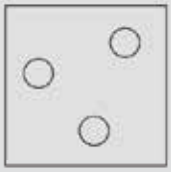

با کدام شکل زیر است؟

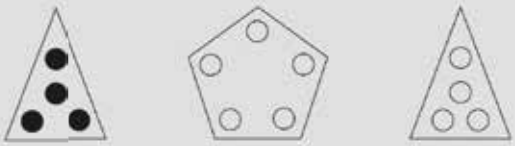

الف ب ج

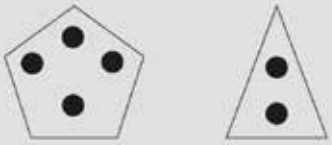

د هـ